Op pad (1)

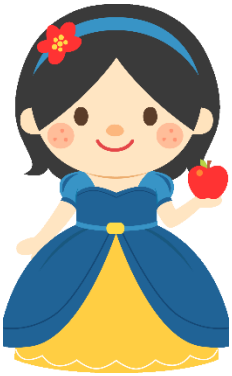

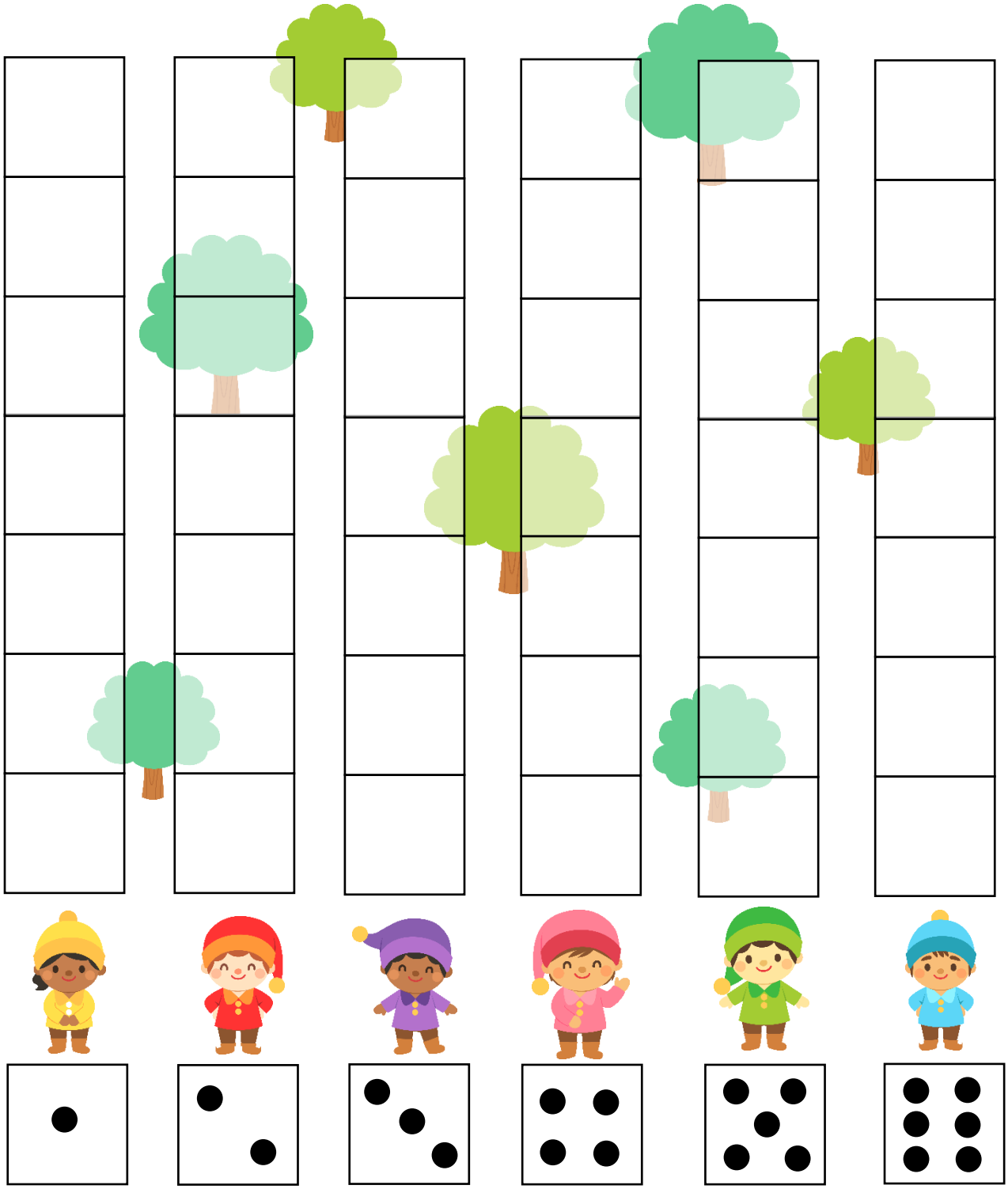

Gooi met de dobbelsteen. Tel het aantal gegooide ogen en kleur één vakje boven de dwerg waar dit aantal bij staat. Ga zo verder. Stop wanneer bij een dwerg alle vakjes zijn ingekleurd. Welke dwerg loopt het diepst het bos in?

Op pad (2)

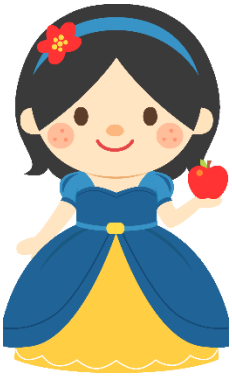

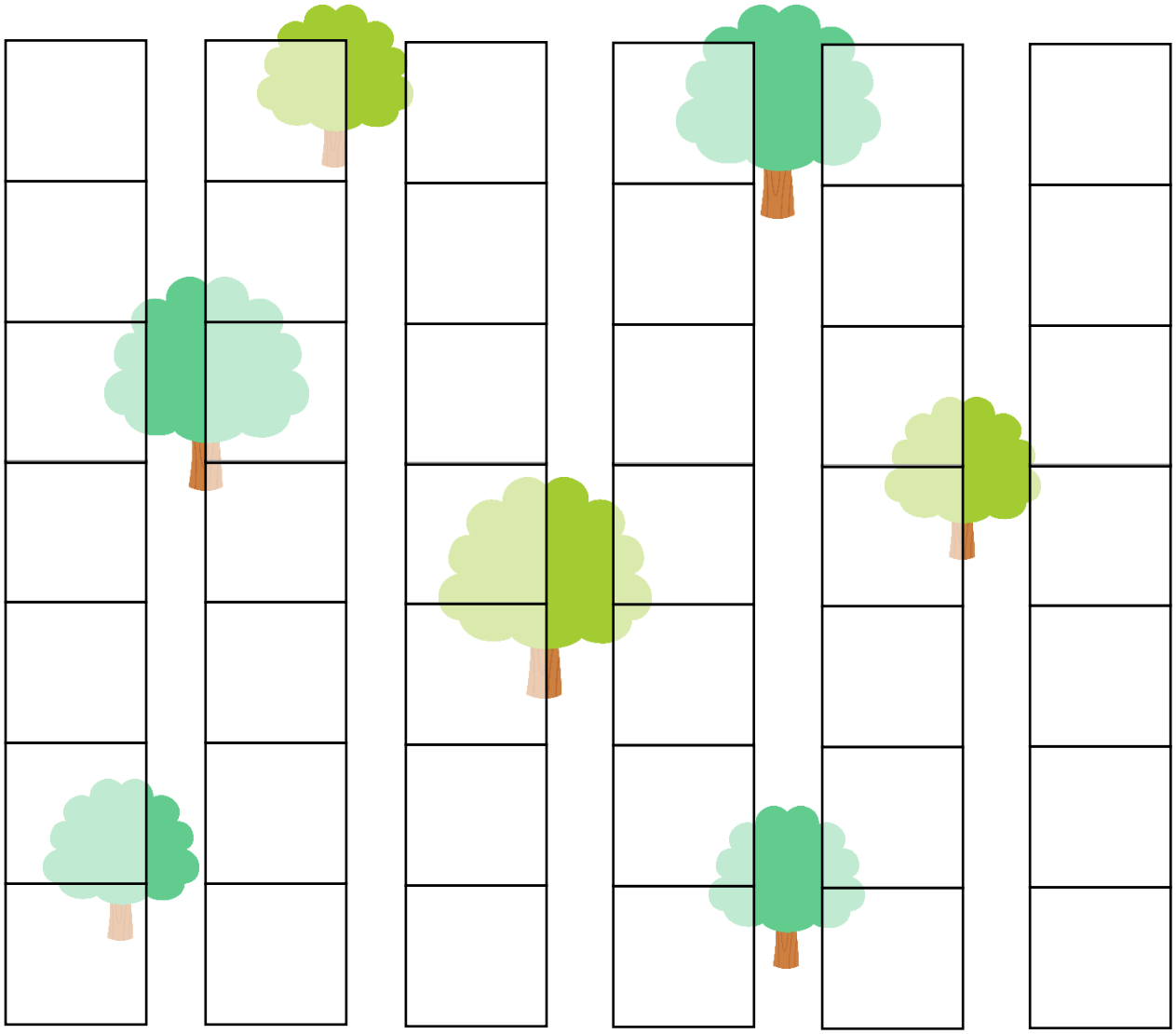

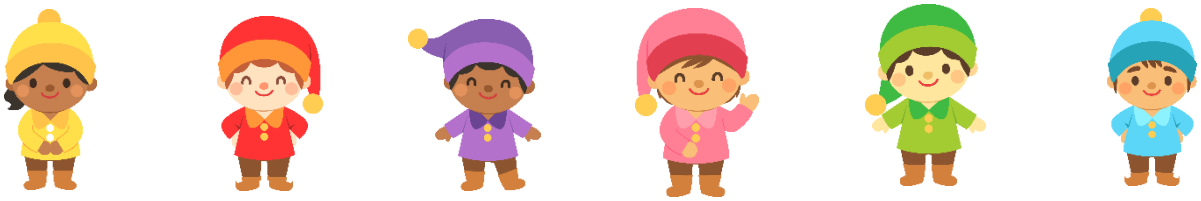

Gooi met de dobbelsteen. Tel het aantal gegooide ogen en kleur één vakje boven de dwerg waar dit aantal bij staat. Ga zo verder. Stop wanneer bij een dwerg alle vakjes zijn ingekleurd. Welke dwerg loopt het diepst het bos in?

1	2	3	4	5	6

Op pad (3)

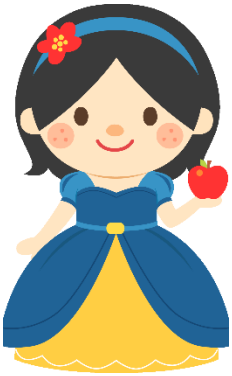

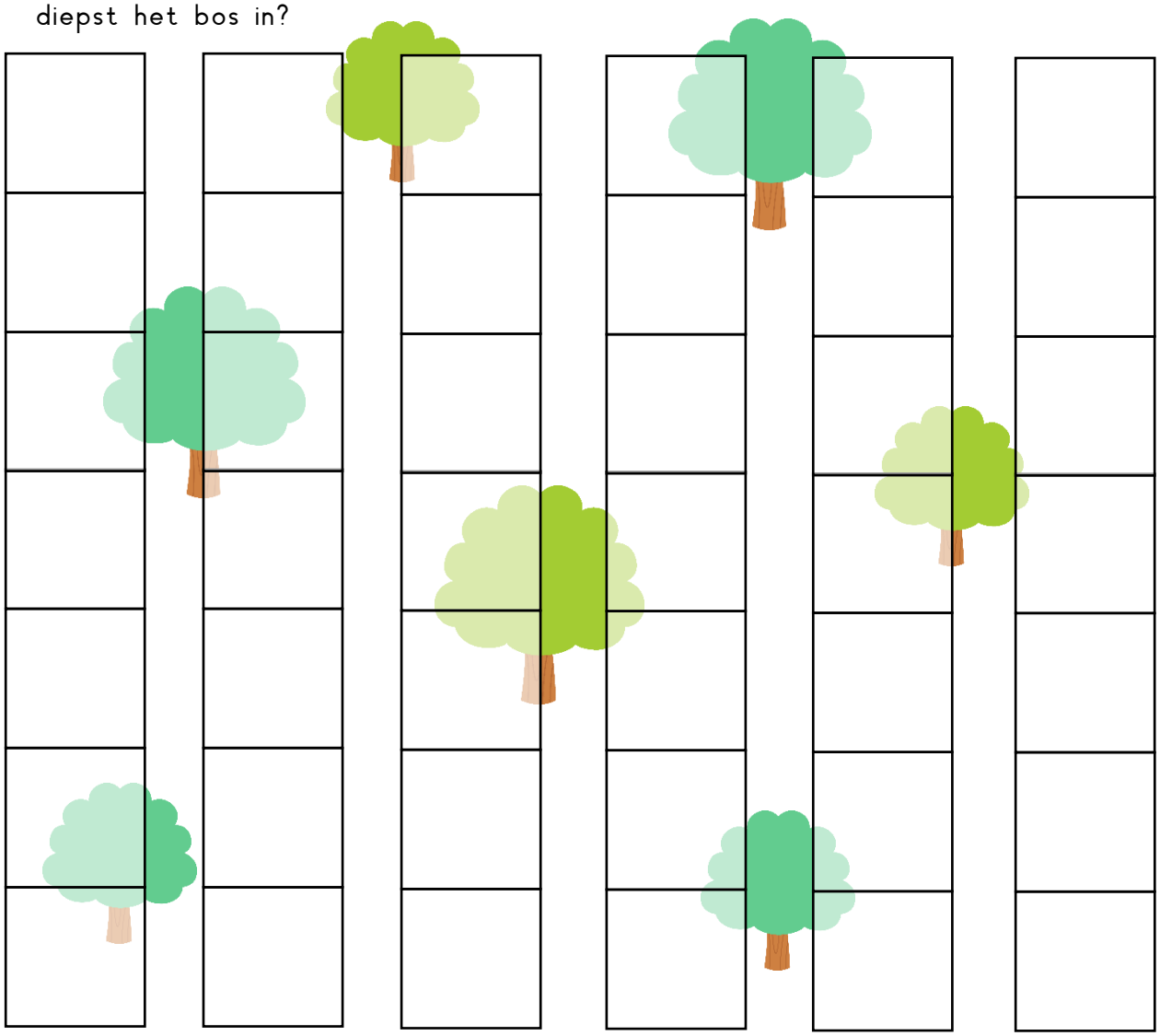

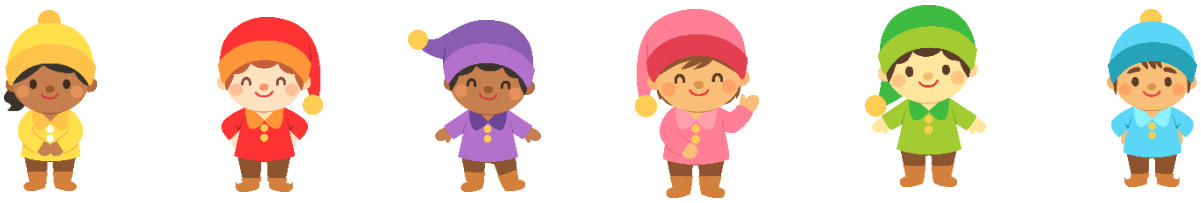

Gooi met de dobbelsteen. Tel het aantal gegooide ogen en kleur één vakje boven de dwerg waar dit aantal bij staat. (Let op, de cijfers staan door elkaar). Stop wanneer bij een dwerg alle vakjes zijn ingekleurd. Welke dwerg loopt het diepst het bos in?

5	3	6	2	4	1

+1

Op pad (4)

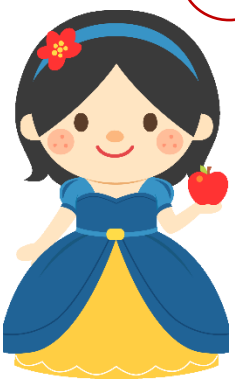

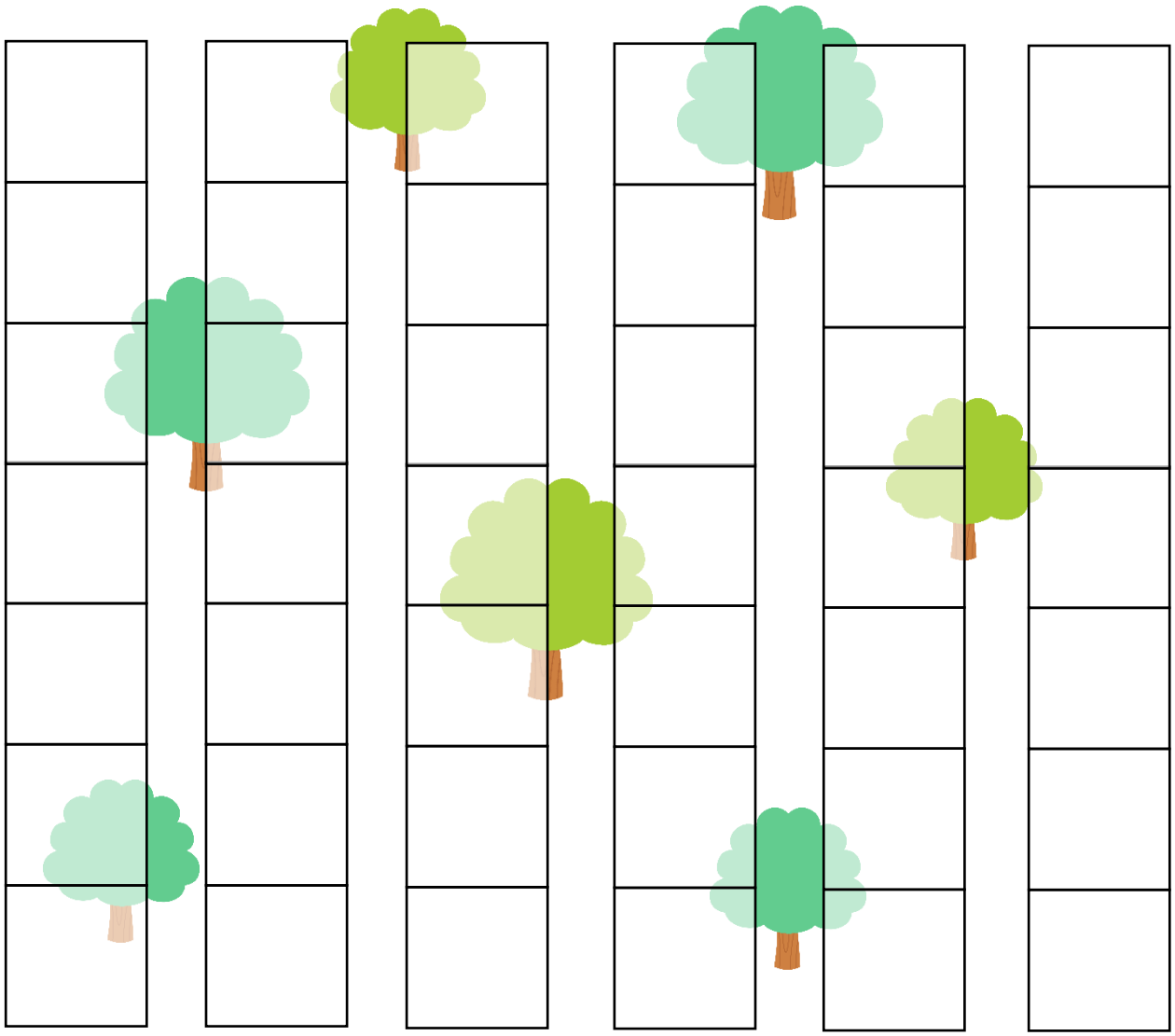

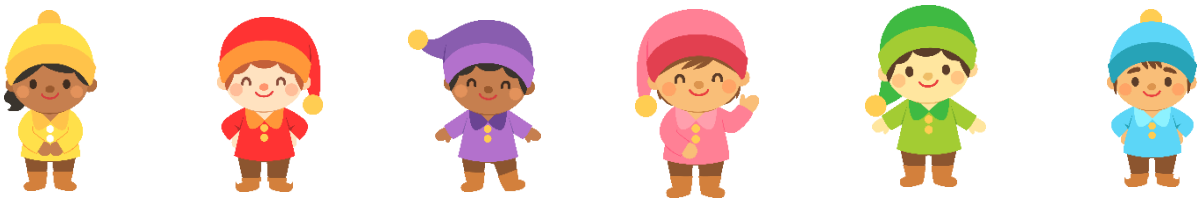

Gooi met de dobbelsteen. Tel het aantal gegooide ogen en doe er één bij. Kleur één vakje boven de dwerg waar deze uitkomst bij staat. Stop wanneer bij een dwerg alle vakjes zijn ingekleurd. Welke dwerg loopt het diepst het bos in?

4	3	2	6	7	5

-1

Op pad (5)

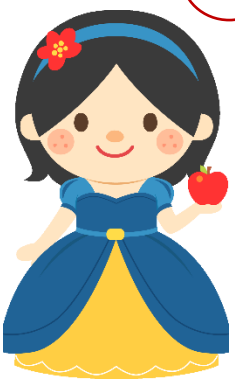

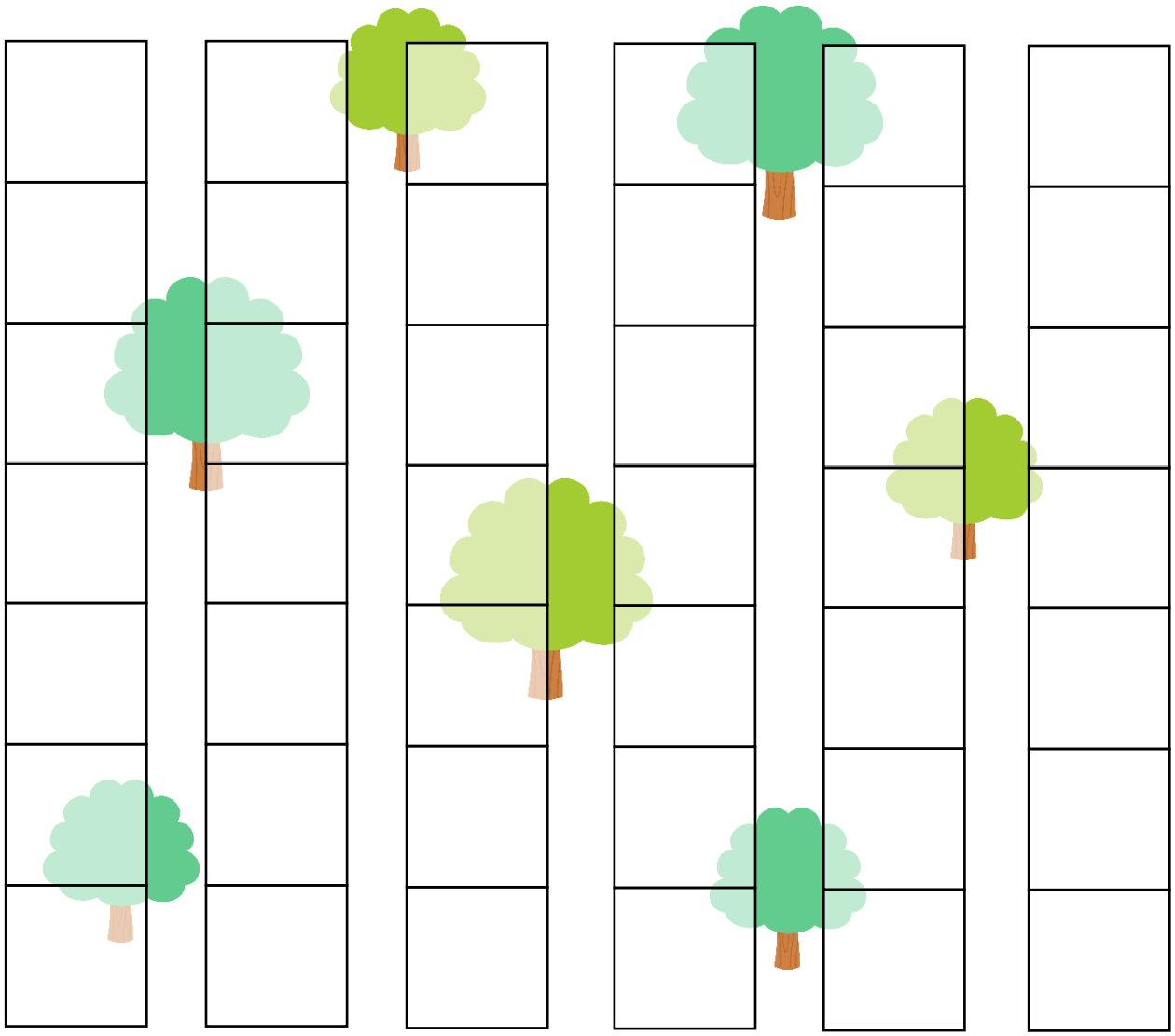

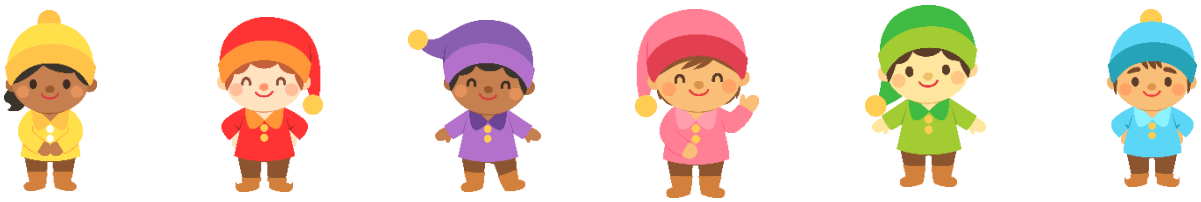

Gooi met de dobbelsteen. Tel het aantal gegooide ogen en haal er één af. Kleur één vakje boven de dwerg waar deze uitkomst bij staat. Stop wanneer bij een dwerg alle vakjes zijn ingekleurd. Welke dwerg loopt het diepst het bos in?

2	1	4	3	0	5